¿Cuánto hemos aprendido de las matemáticas?

Miércoles 7 de octubre.

NOMBRE:		
	DÍA	MES

Escucha con atención y escribe los números del dictado.

☆	△	○	☾	☺
♡	↯	⇨	☁	□

Completa la secuencia numérica del 1 al 20.

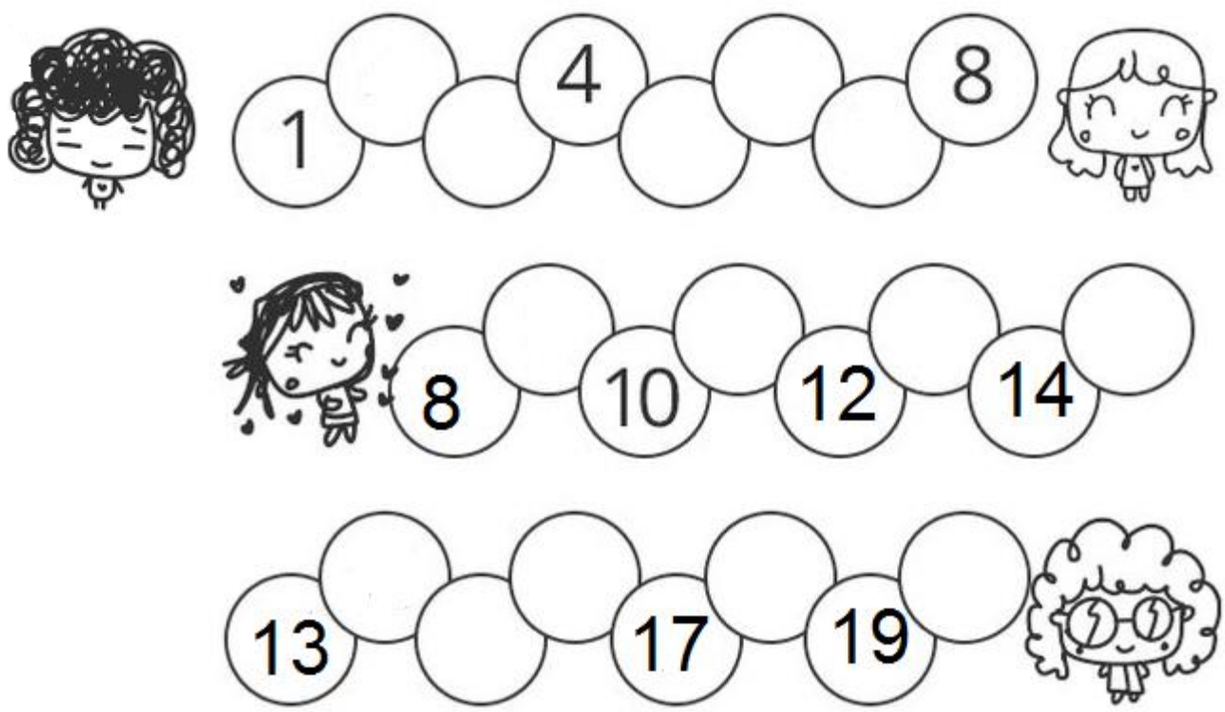

Observa y marca con una x los elementos que contengan números.

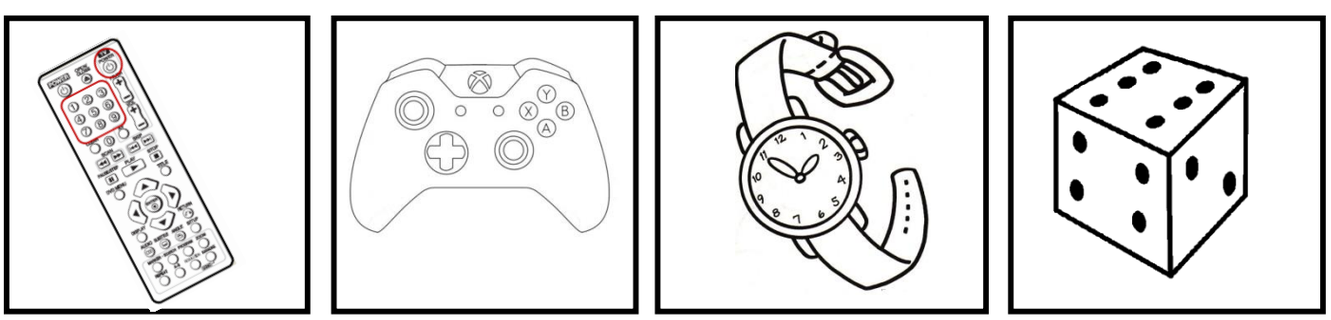

Observa el número y pinta los círculos que faltan para completar el número que se pide.

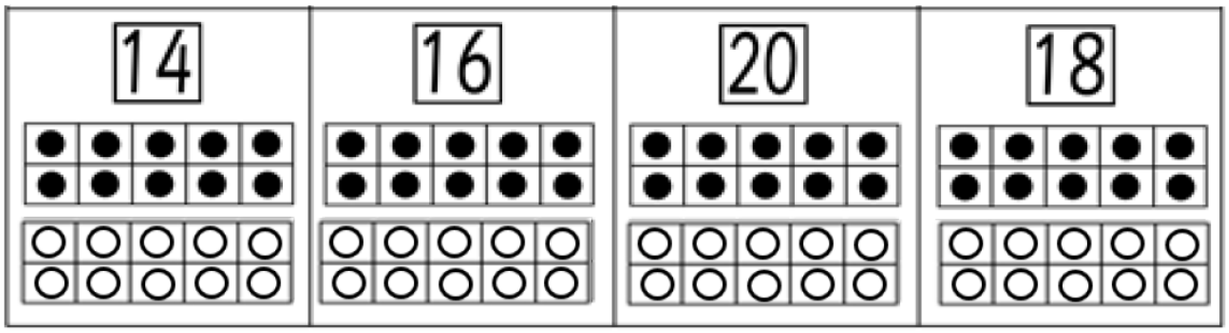

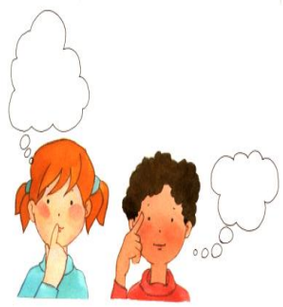

Completa con los números antecesor y sucesor.

☐ 10 ☐

☐ 14 ☐

☐ 16 ☐

☐ 19 ☐

Resuelve los siguientes problemas matemáticos.

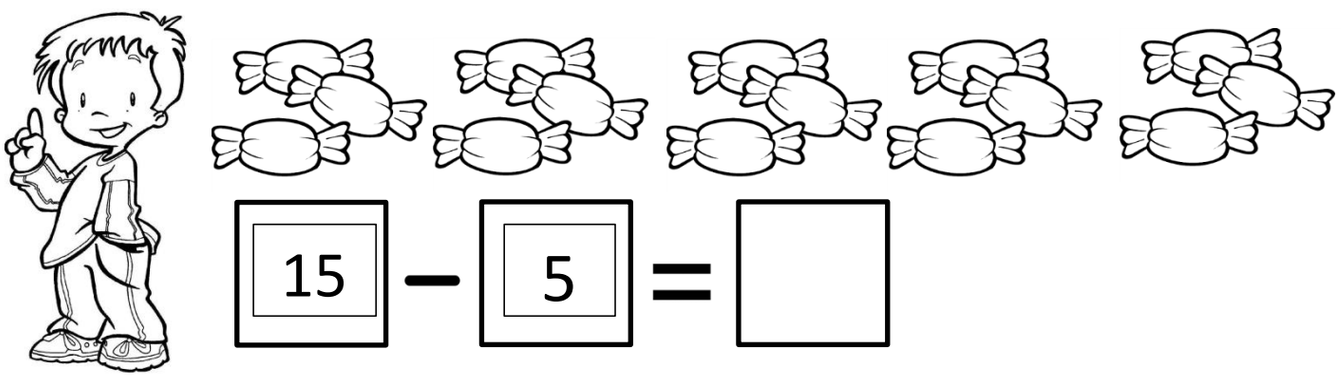

- José tiene 15 caramelos y regala 5 ¿Cuántos caramelos quedan para José?

15 − 5 = ☐

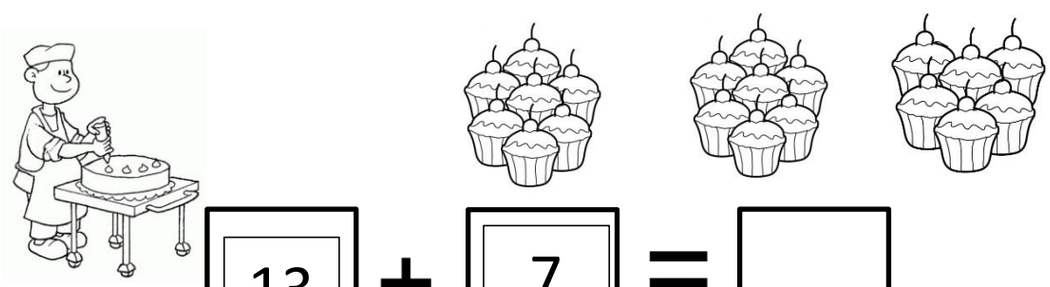

- Un pastelero cocinó 13 pasteles, pero le pidieron que hiciera 7 pasteles más, ¿Cuántos pasteles tiene que tener en total?

13 + 7 = ☐