CONOCIENDO N°20

Actividad de Caligrafix

Lunes 04 de octubre 2021

NOMBRE: _____

DÍA	MES

ÁMBITO: INTERACCIÓN Y COMPRENSIÓN DEL ENTORNO

NÚCLEO: PENSAMIENTO MATEMÁTICO

OBJETIVO DE LA ACTIVIDAD: N° 6 Emplear los números, para identificar hasta el 20 e indicar orden o posición de algunos elementos en situaciones cotidianas o juegos.

- Busca las pág. 140 y 141 de tu libro Caligrafix de matemáticas. Al tener tu libro realizarlo ahí.

SUBIR A CLASSROOM

_____/_____/_____

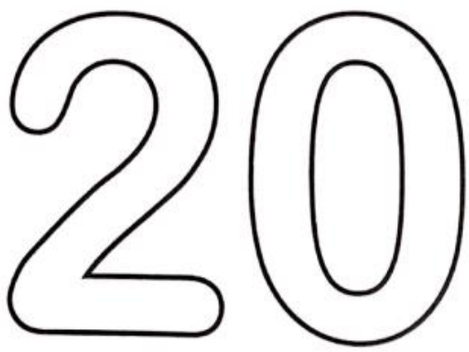

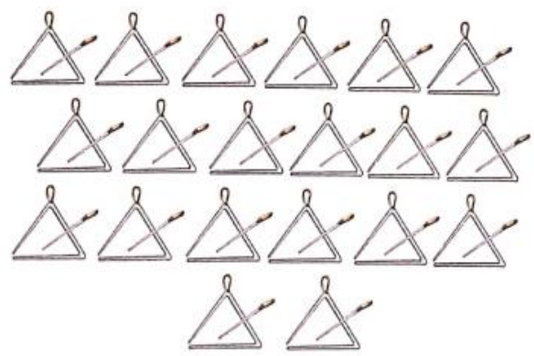

Veinte - veinte

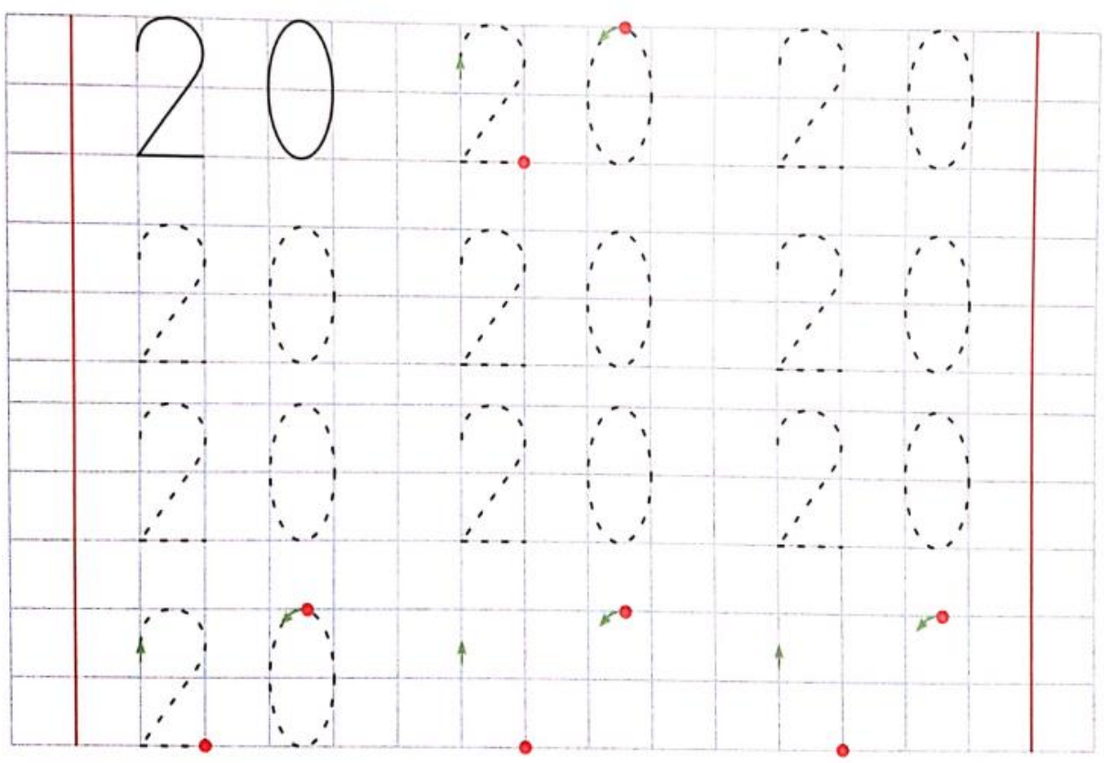

0	1	2	3	4	5	6	7	8	9	10	11	12	13	14	15	16	17	18	19	20

Número y cantidad: 20

- ¿Cuántos triángulos hay? Pinta el número 20.
- Repasa y escribe en la cuadrícula el número 20. En la cinta numerada, pinta el cuadro donde va el número 20.

140 Caligrafix

_____ / _____ / _____

1

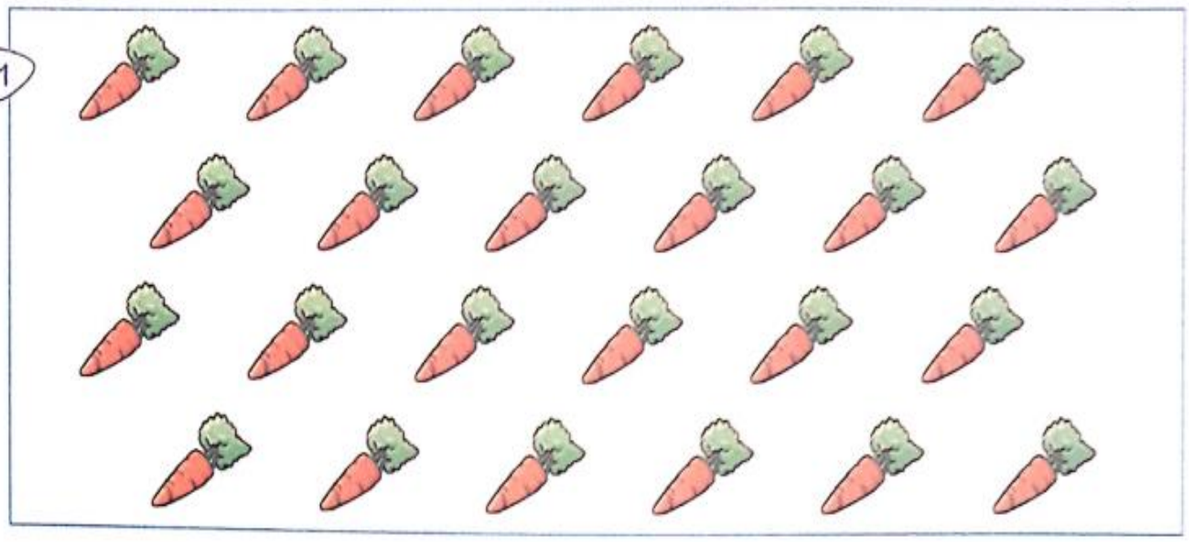

2

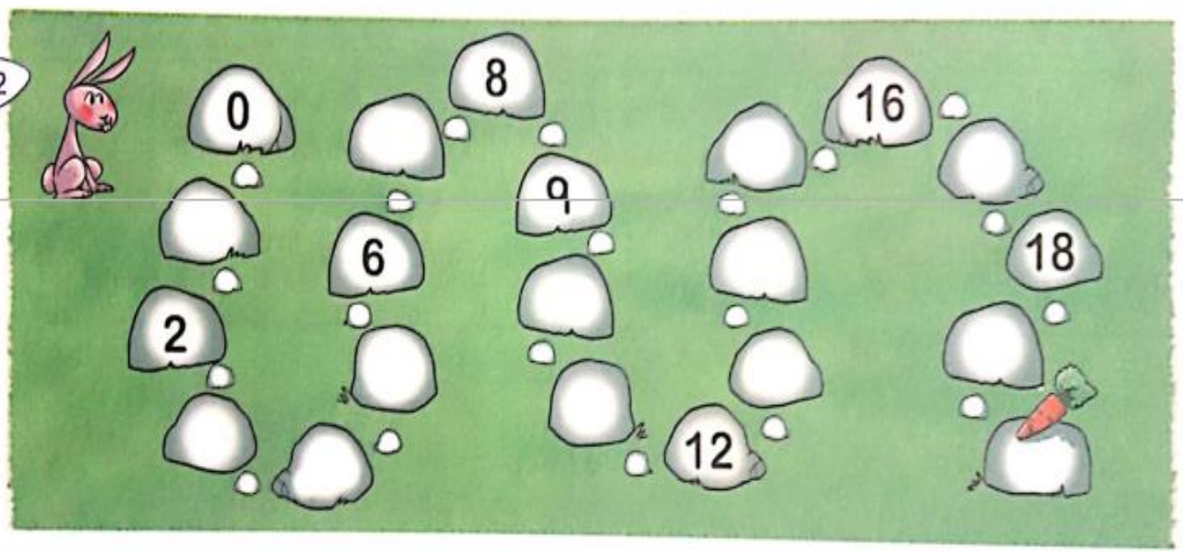

3

20	16	12	10	15
6	10	9	12	11
16	8	17	13	14

Conteo, secuencias y relaciones numéricas hasta el 20

1. Tacha veinte zanahorias.
2. Completa la secuencia numérica.
3. Pinta el número mayor de cada fila.

Caligrafix