¿Cuánto hemos aprendido de las matemáticas?

Miércoles 16 noviembre

NOMBRE:		
	DÍA	*MES*

Puntaje Ideal: 31 puntos Puntaje real: Concepto:

Escucha con atención y escribe los números del dictado. **(1pto. c/u)**

Completa la secuencia numérica del 1 al 10. **(1pto. c/u)**

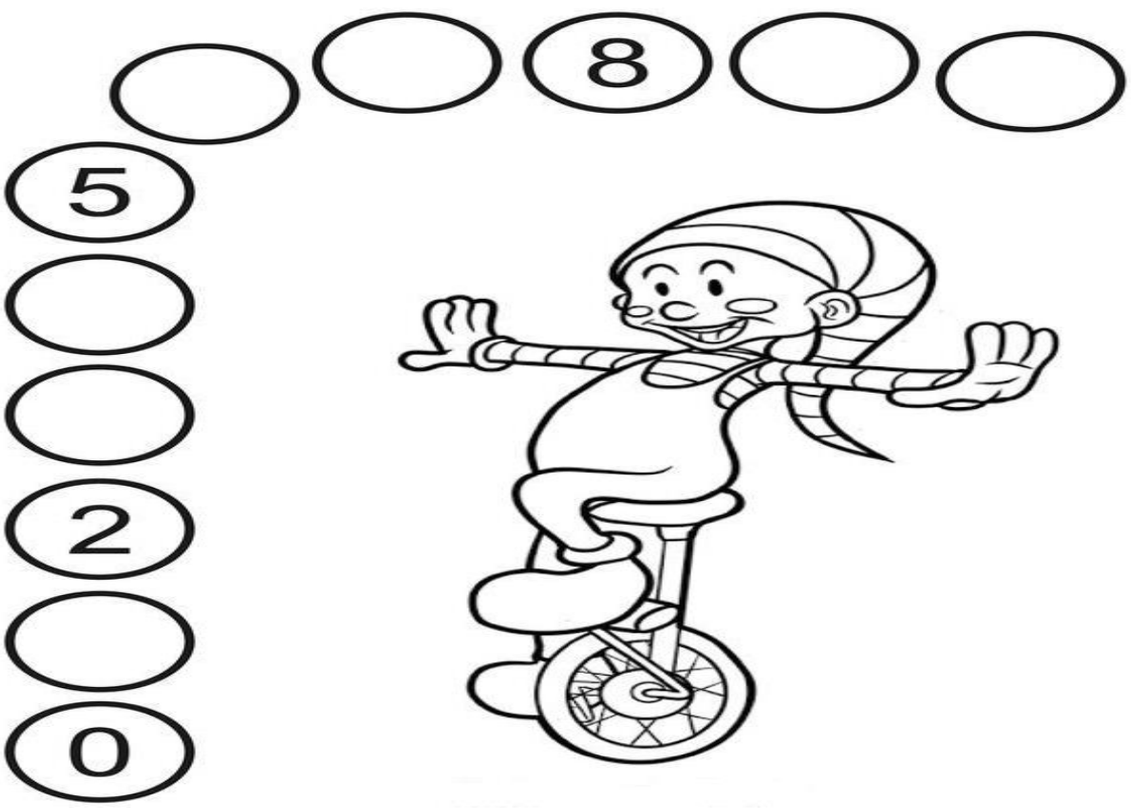

Observa y marca con una X los elementos que contengan números. **(1pto.)**

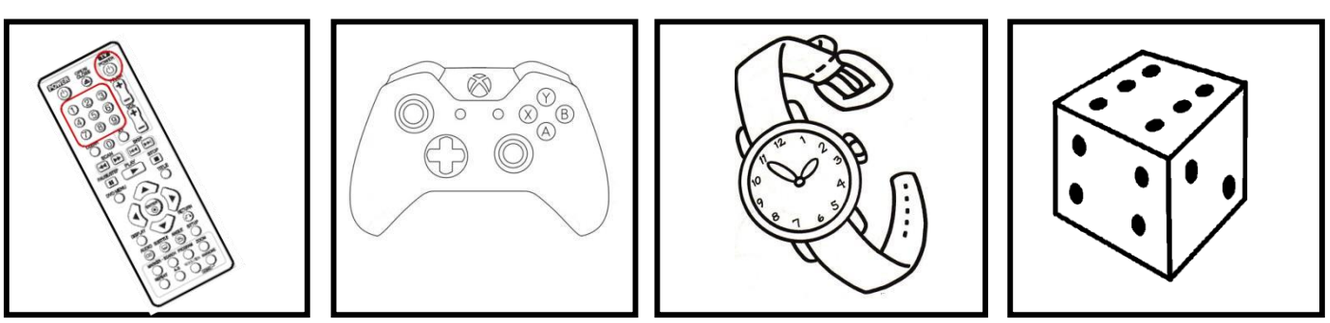

Observa el número y pinta los dibujos según la cantidad. **(1pto. c/u)**

6	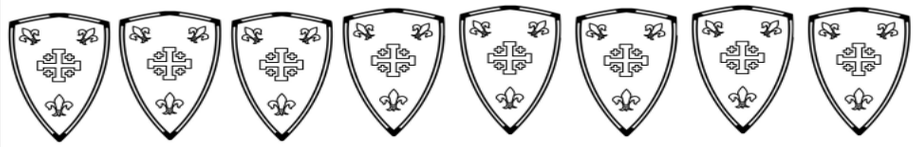
7	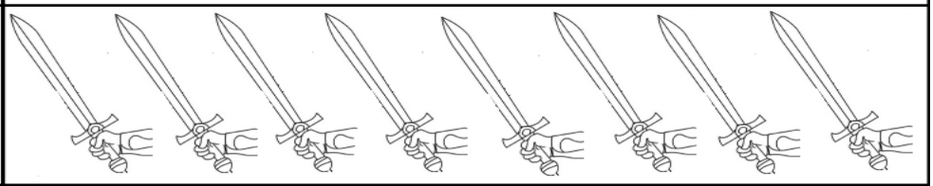
5	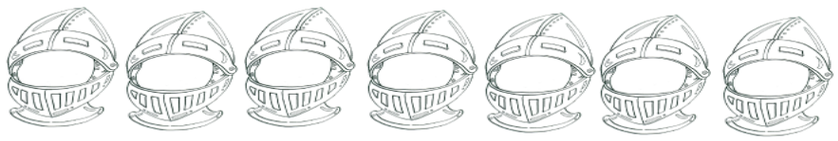

Completa los números antecesor y sucesor. **(2ptos. c/u)**

	5		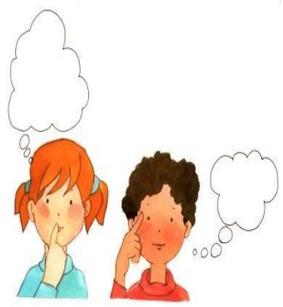		9		
	4				6		

Resuelve los siguientes problemas matemáticos. **(2ptos. c/u)**

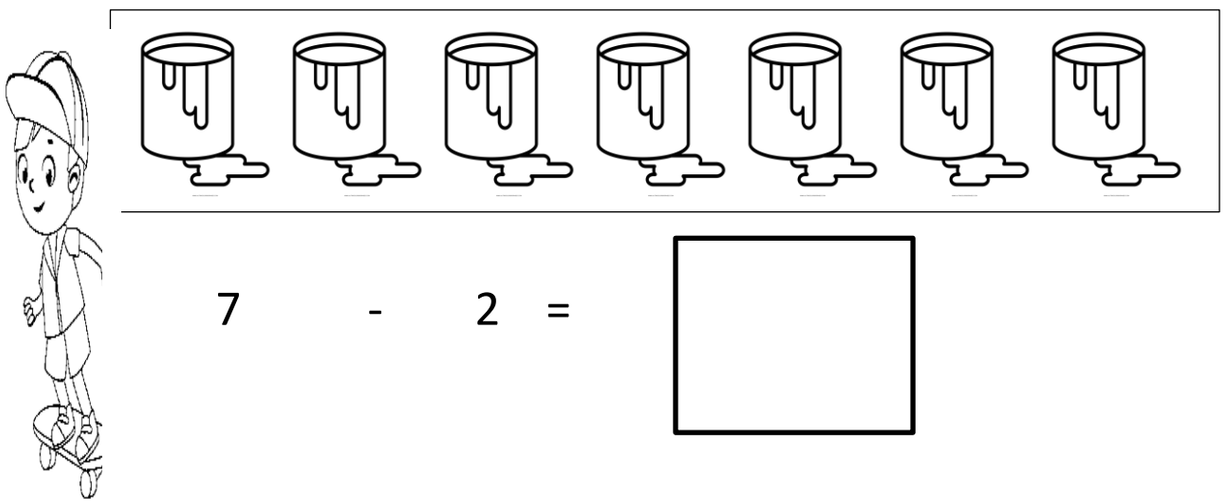

A Pipo le encanta pintar, entonces pidió a mamá 7 témperas de colores. Pero se le derramaron 2. ¿Con cuántos colores se quedó Pipo?

7 - 2 =